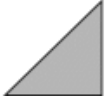
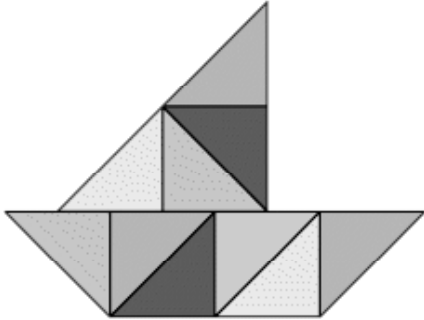

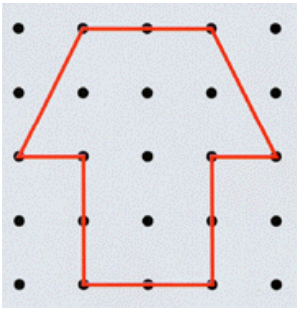


算数 図形力テスト ステップ2 2年生

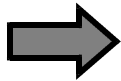
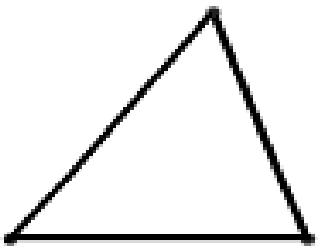
____年 ____組 ____番 名前_____



と おなじ かたちの いろ
いたは なんまい つかって
ありますか。

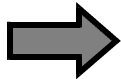
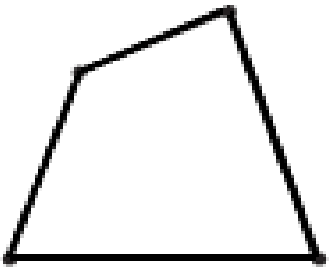


おなじ ^{かたち} 形を
かきましょう。



^{ほん}3本の ^{ちよくせん}直線で ^{かたち}かこまれて いる
形を

といいます。



^{ほん}4本の ^{ちよくせん}直線で ^{かたち}かこまれて いる
形を

といいます。